8. Pracovní listy zaměřené na rozvíjení matematických představ dětí

Pracovní list 1

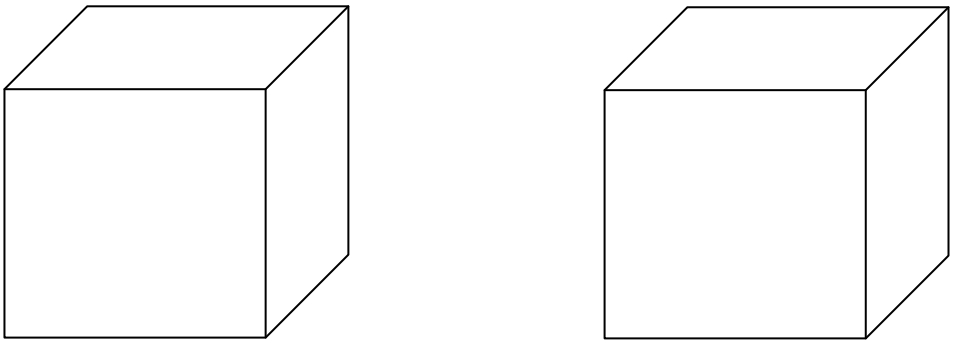

Obrázek 51

Na které hromadě je víc krabic? Kolik krabic je třeba přidat, aby bylo na obou hromadách stejně krabic?

Vybarvi krabici, která je vpravo červeně.

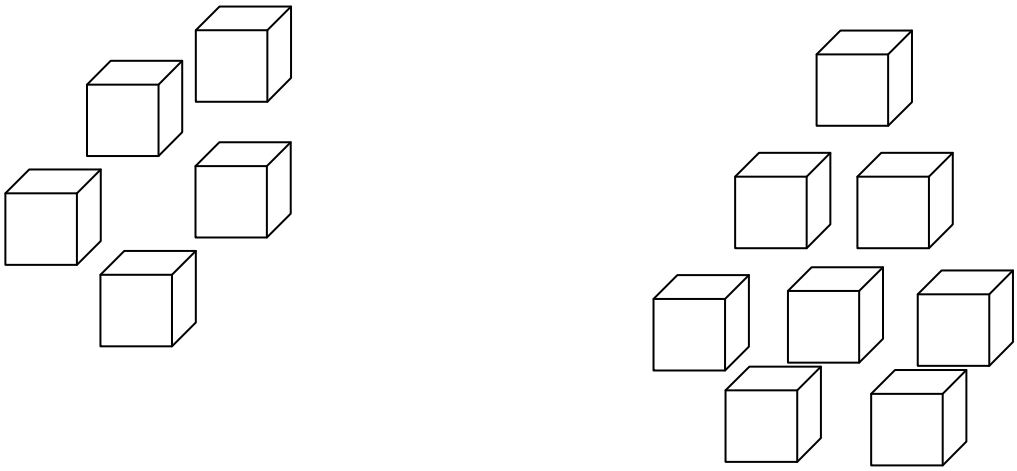

Obrázek 52

Pracovní list 2

Jedeme na výlet na hrad

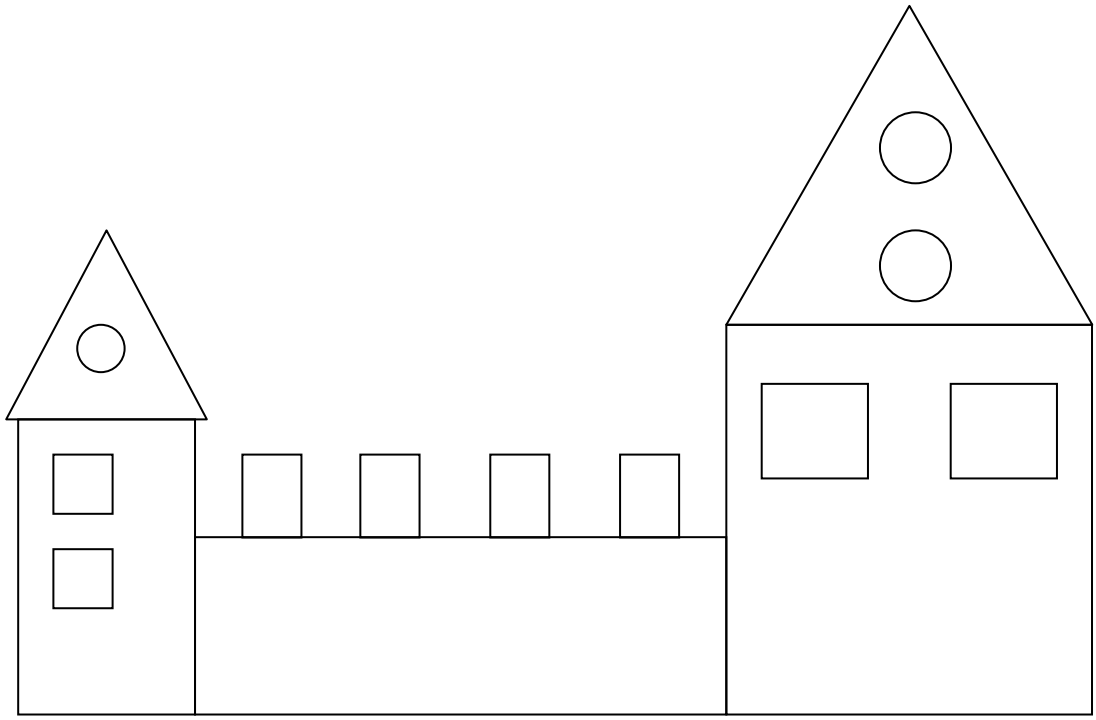

Obrázek 1

Na výletě nás přepadla bouřka. Najdi stejný blesk jako je ten v okénku.

Vybarvi všechny obdélníky žlutě, všechny trojúhelníky červeně, všechny čtverce modře, kruhy zeleně.

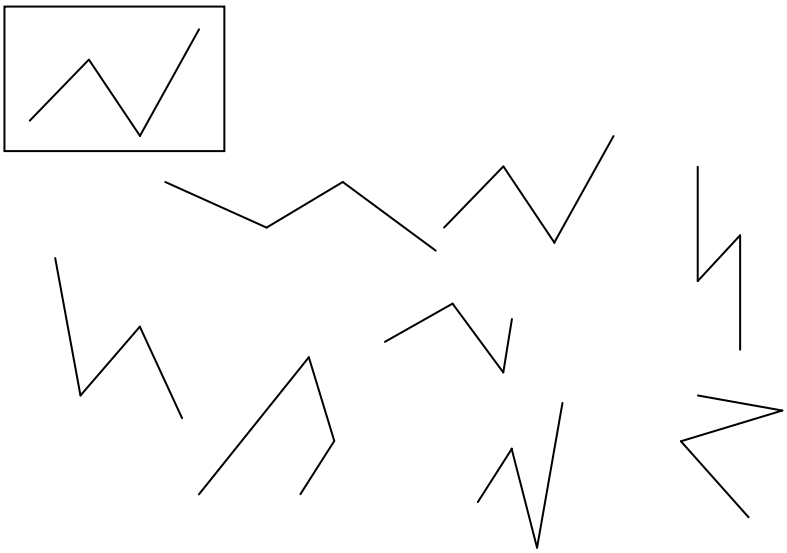

Obrázek 54

Pracovní list 3

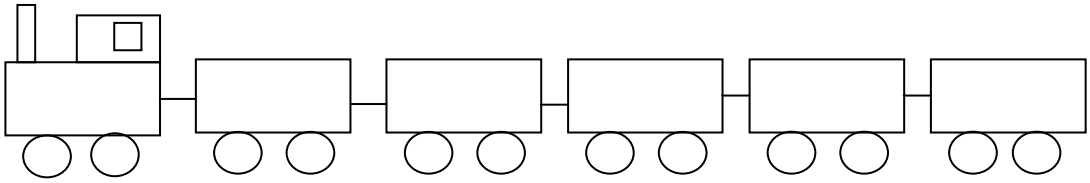

Obrázek 2

Do rámečku nakresli tolik puntíků, kolik má vláček vagonků.

Jedeme vláčkem na domů. První vagonek vybarvi červeně, poslední modře. Vagonek, který je hned za prvním vybarvi žlutě. Vagonek, který je hned před posledním, vybarvi zeleně.

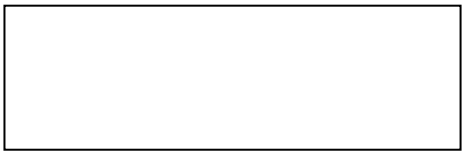

Obrázek 3

Pospojuj čísla s kartičkami tak, aby číslo označovalo počet puntíků na kartičce.

1 2 3 4 5 6

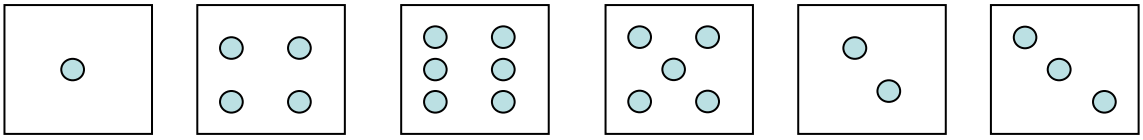

Obrázek 57

Pracovní list 4 [30]

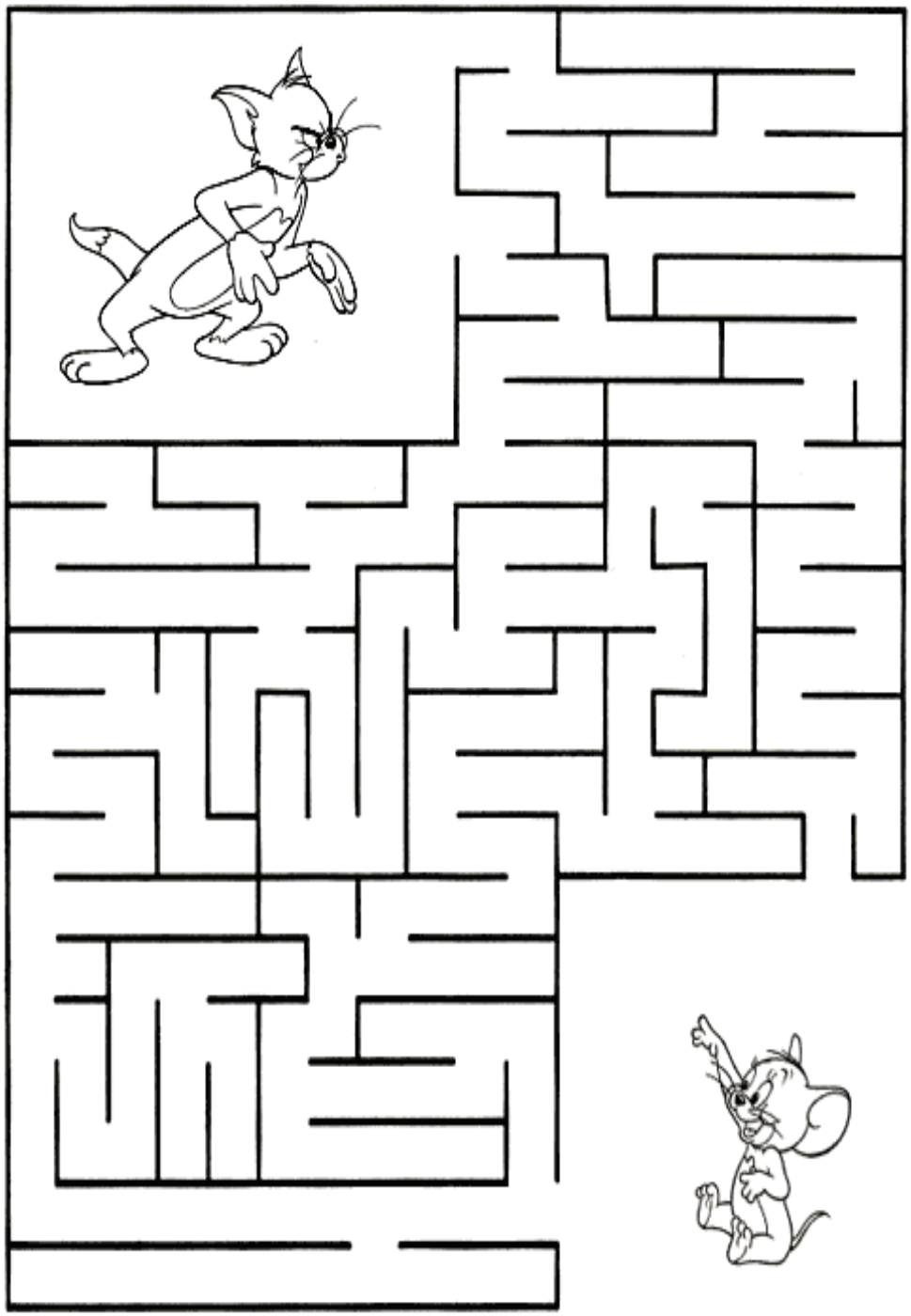

Obrázek 58

Pracovní list 5

Na výletě se ztratil Jerry. Pomůžeš ho Tomovi najít.

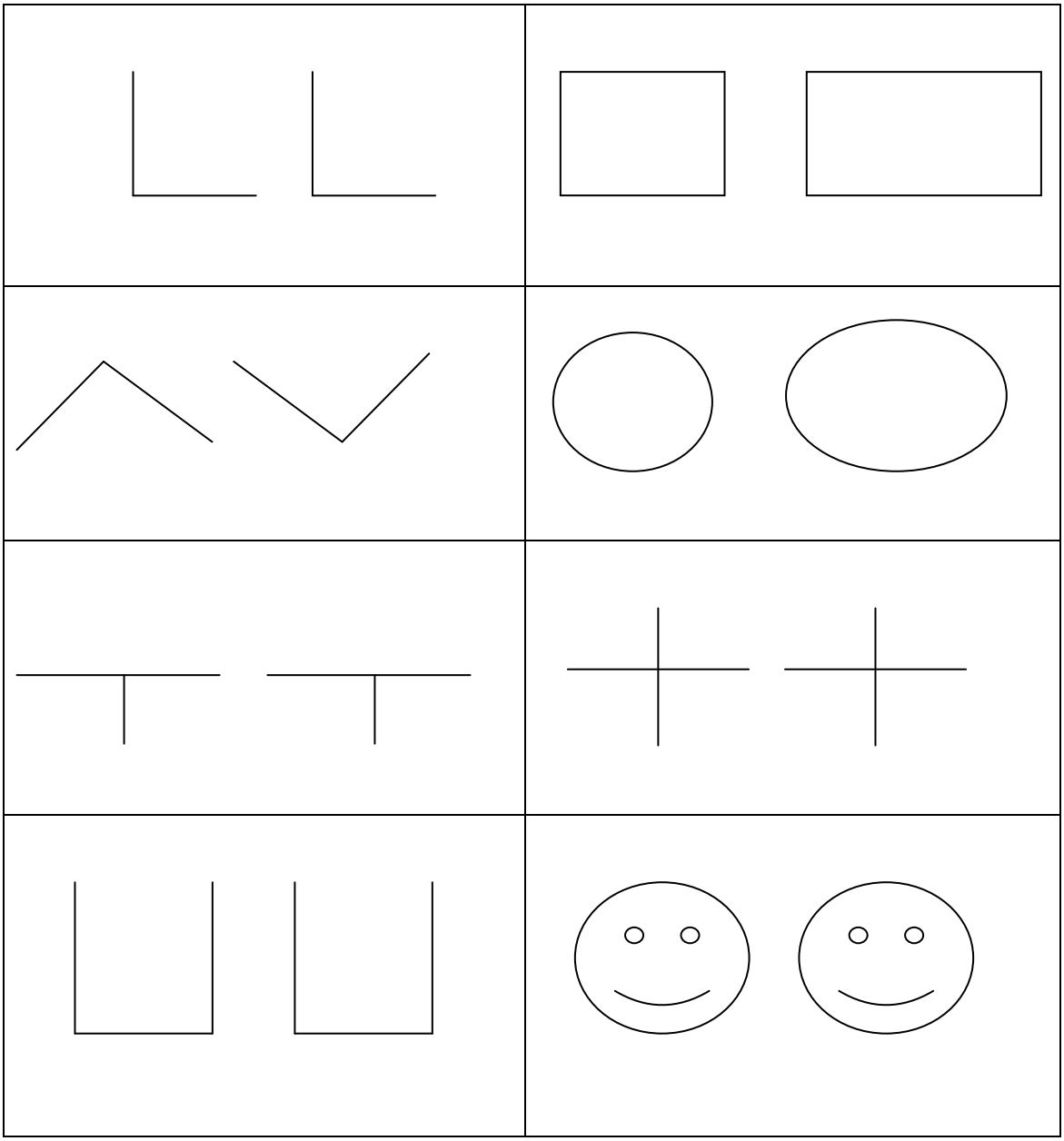

Obrázek 59

Pracovní list 6

Vybarvi políčka, ve kterých jsou oba obrázky úplně stejné. Kterých políček je víc, těch se stejnými obrázky nebo těch s rozdílnými obrázky?

Co se změnilo?

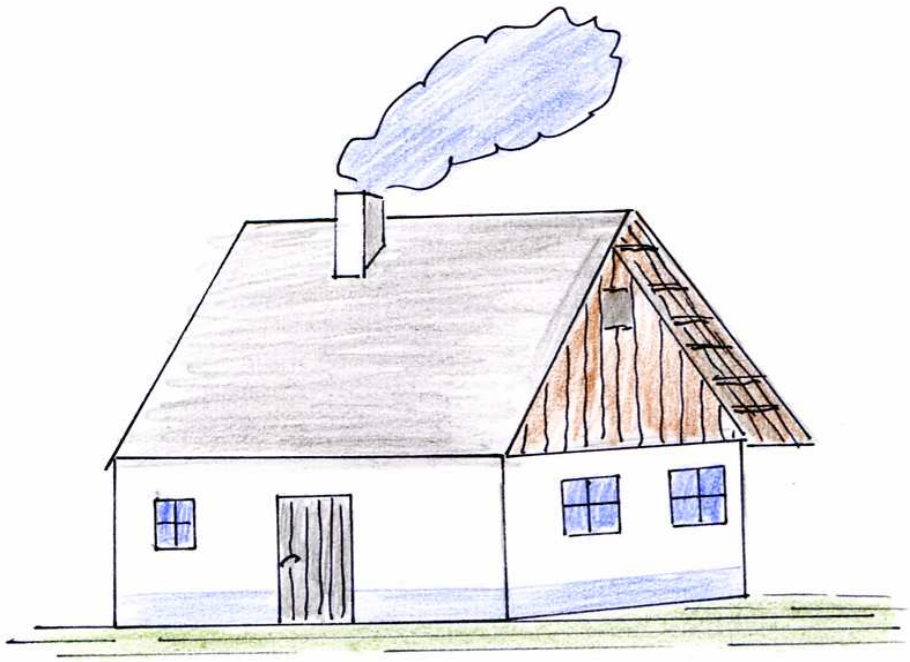

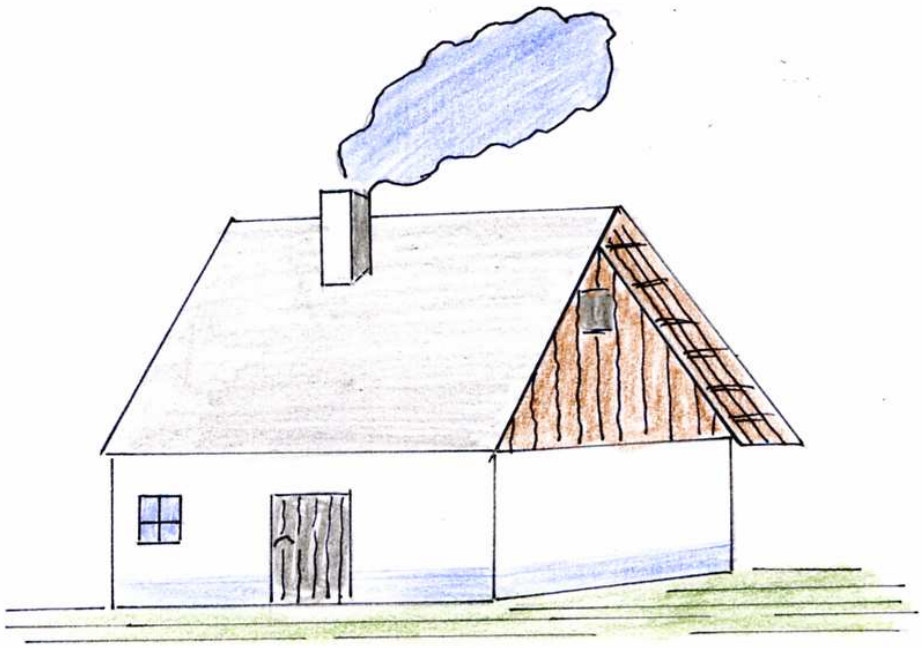

Obrázek 60

Pracovní list 7

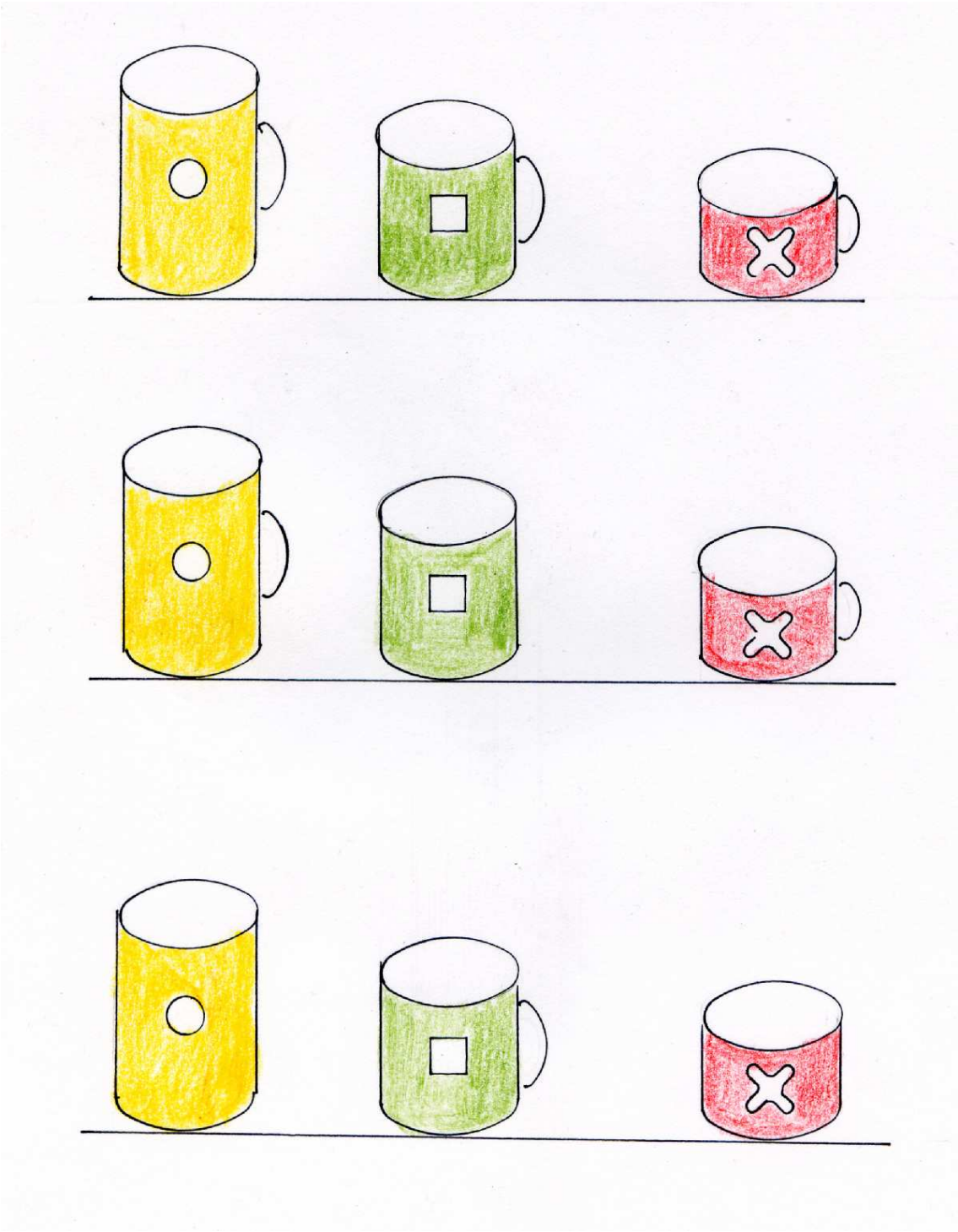

Obrázek 61

Pracovní list 8

Kolik je na obrázku poliček? Kolik je na každé poličce hrnečků? Kolik hrnečků na prostřední poličce je bez ucha? Který hrneček na prostřední poličce je bez ucha? Kolik hrnečků na spodní poličce je bez ucha?

Čím se autíčka liší? Kolik vidíš kol na obrázku u červeného autíčka? Kolik kol vidíš na obrázku u zeleného autíčka?

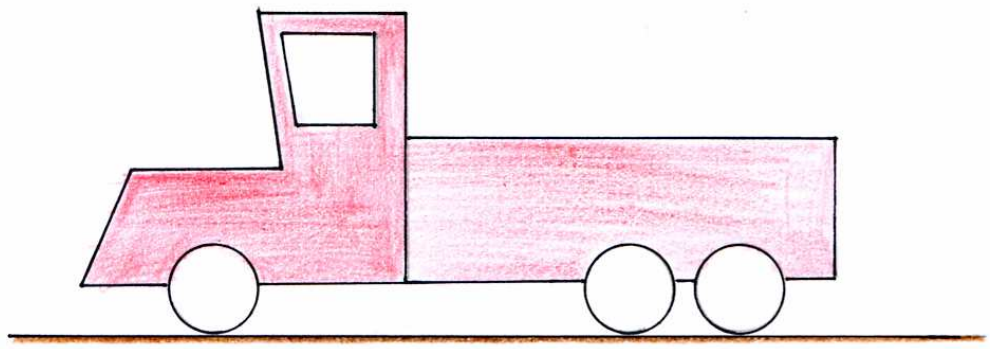

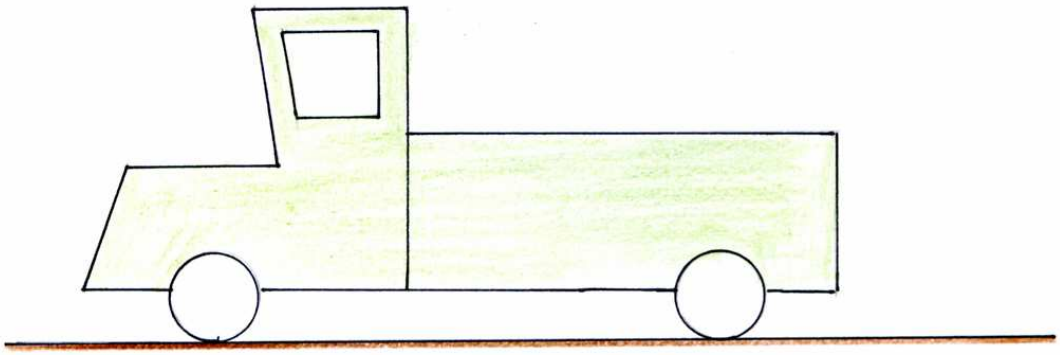

Obrázek 62

Pracovní list 9

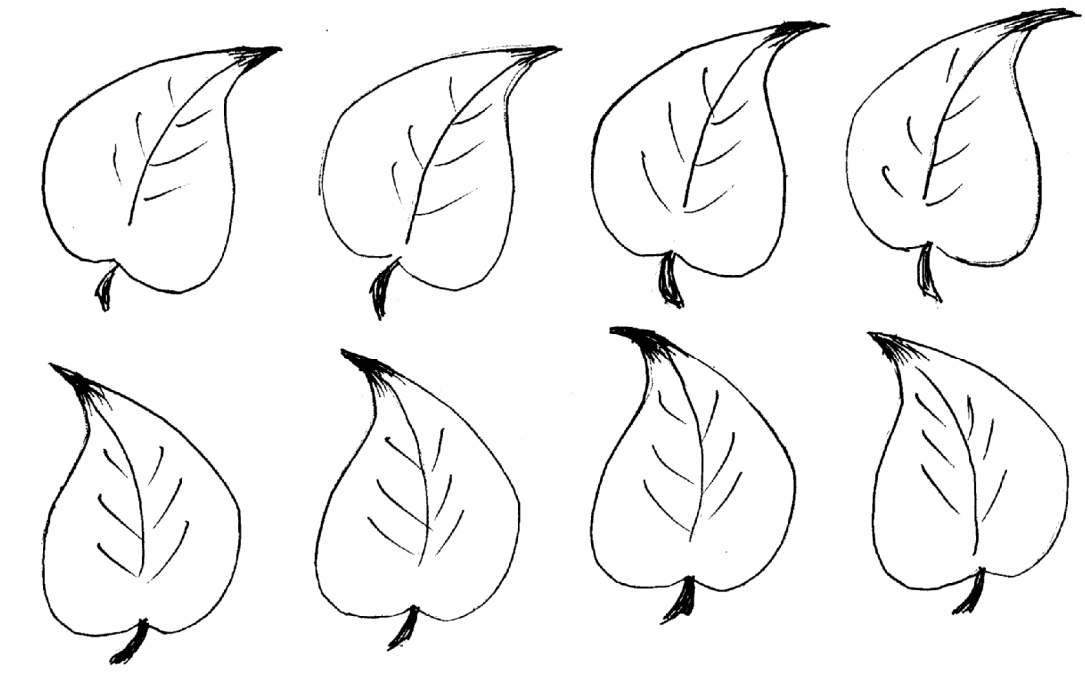

Obrázek 63

Větší mráček vybarvi modře, menší mráček vybarvi fialově. Kolik kapek napršelo z mráčku? K menšímu mráčku nakresli více kapek než je u většího mráčku?

Vybarvi tolik lístečků, kolik je ti let.

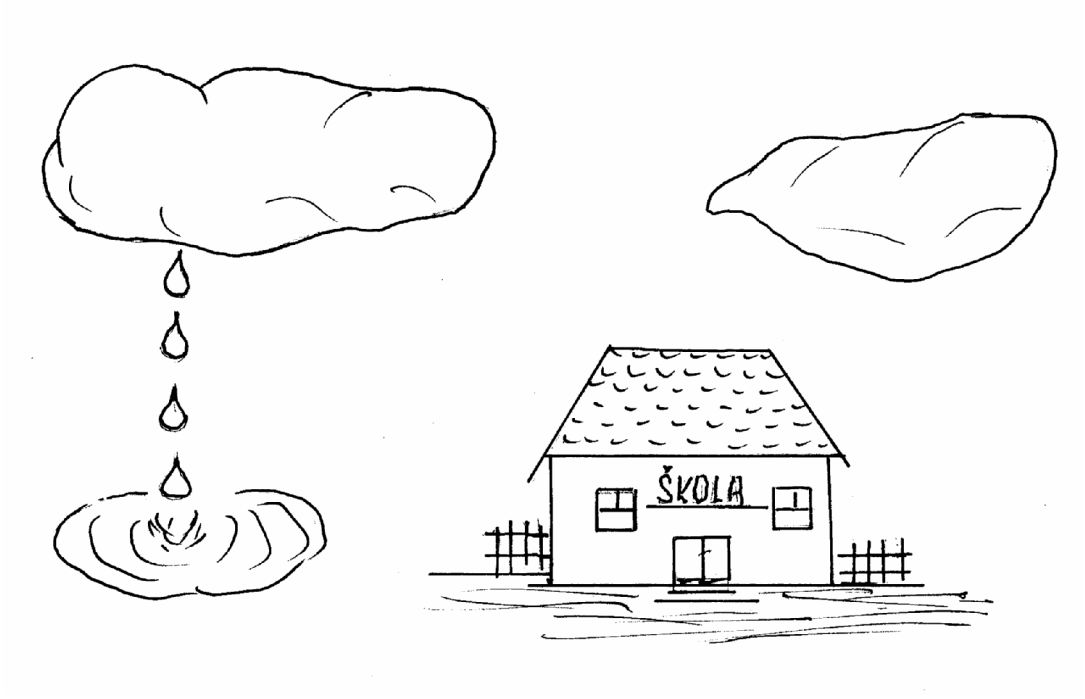

Obrázek 64

Pracovní list 10

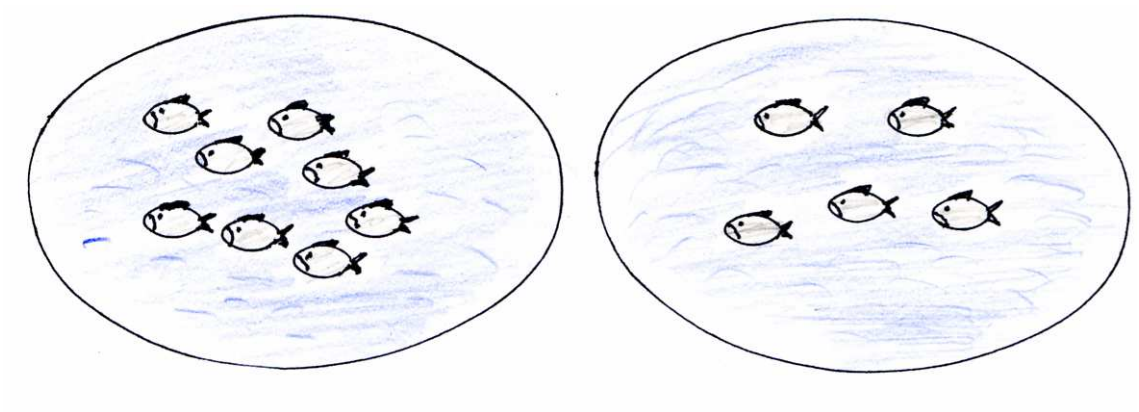

Obrázek 65

Jablíčka, která jsou na stromě vybarvi žlutě. Jablíčka, která jsou pod stromem vybarvi červeně. Kde je víc jablíček, na stromě nebo pod stromem?

Rybníček, který je vlevo, dej do zeleného kroužku. Ve kterém rybníčku je méně kaprů? Vybarvi kapry v tomto rybníčku zelenou pastelkou.

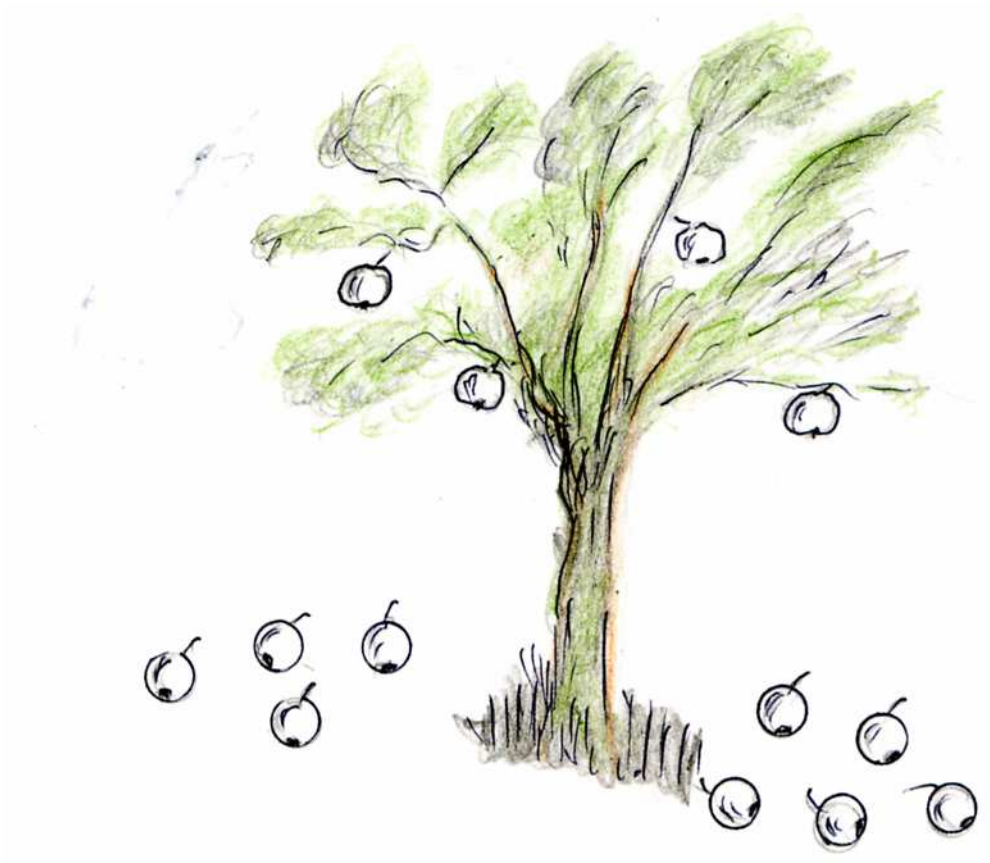

Obrázek 66

Pracovní list 11

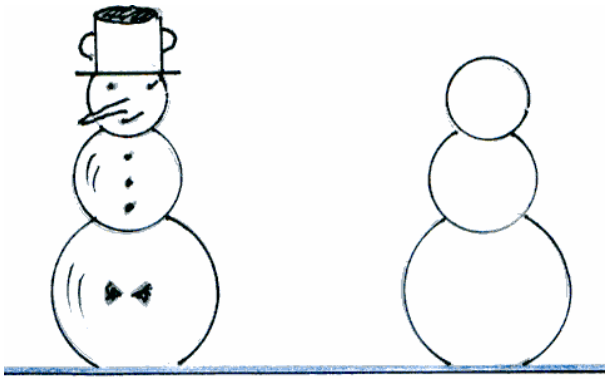

Obrázek 67

Kolik koulí chybí tomuto sněhulákovi? Dokresli.

Dokresli sněhuláka. Z kolika koulí je postaven?

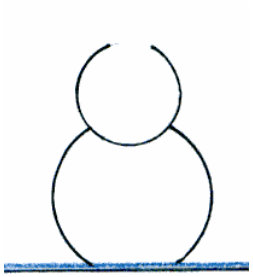

Obrázek 68

Kolik koulí chybí tomuto sněhulákovi? Dokresli.

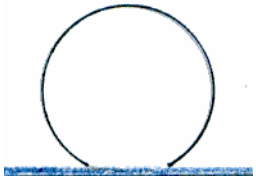

Obrázek 69

Pracovní list 12

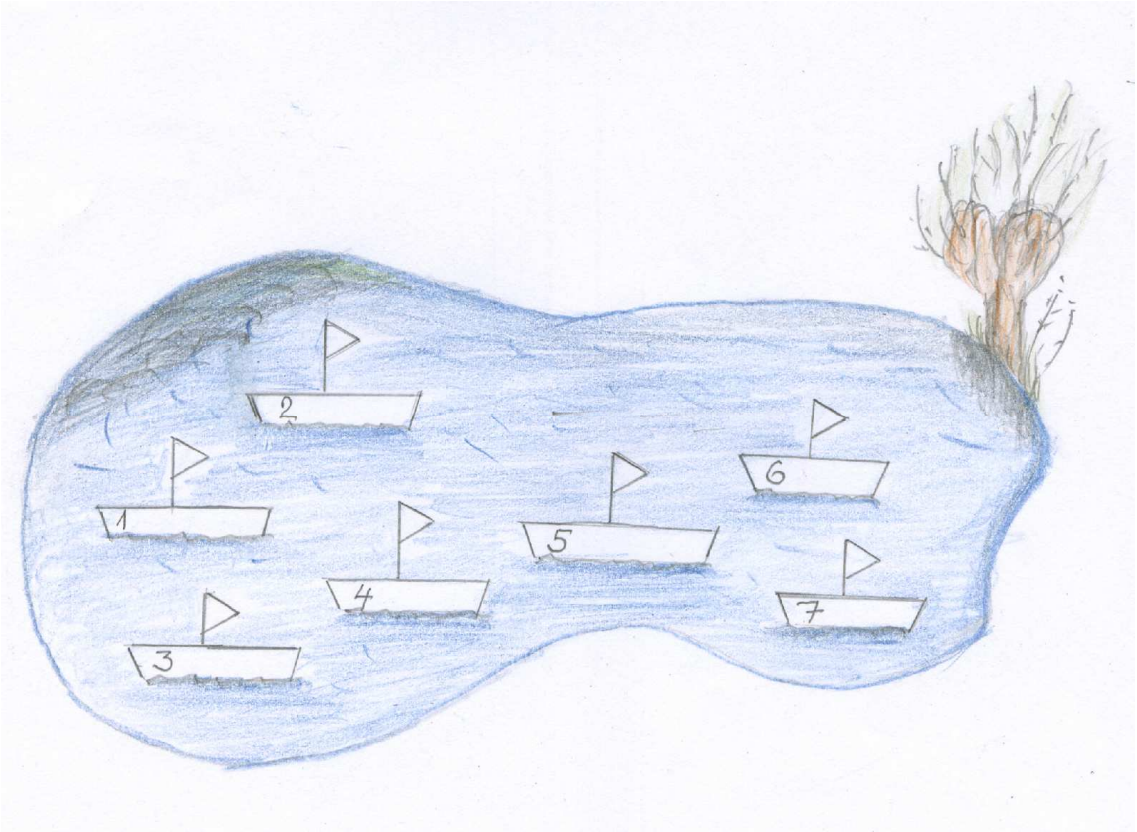

Obrázek 70

Pracovní list 13 [3]

Pospojuj lodičky podle jejich čísel. Postupuj od nejnižšího čísla po nejvyšší.

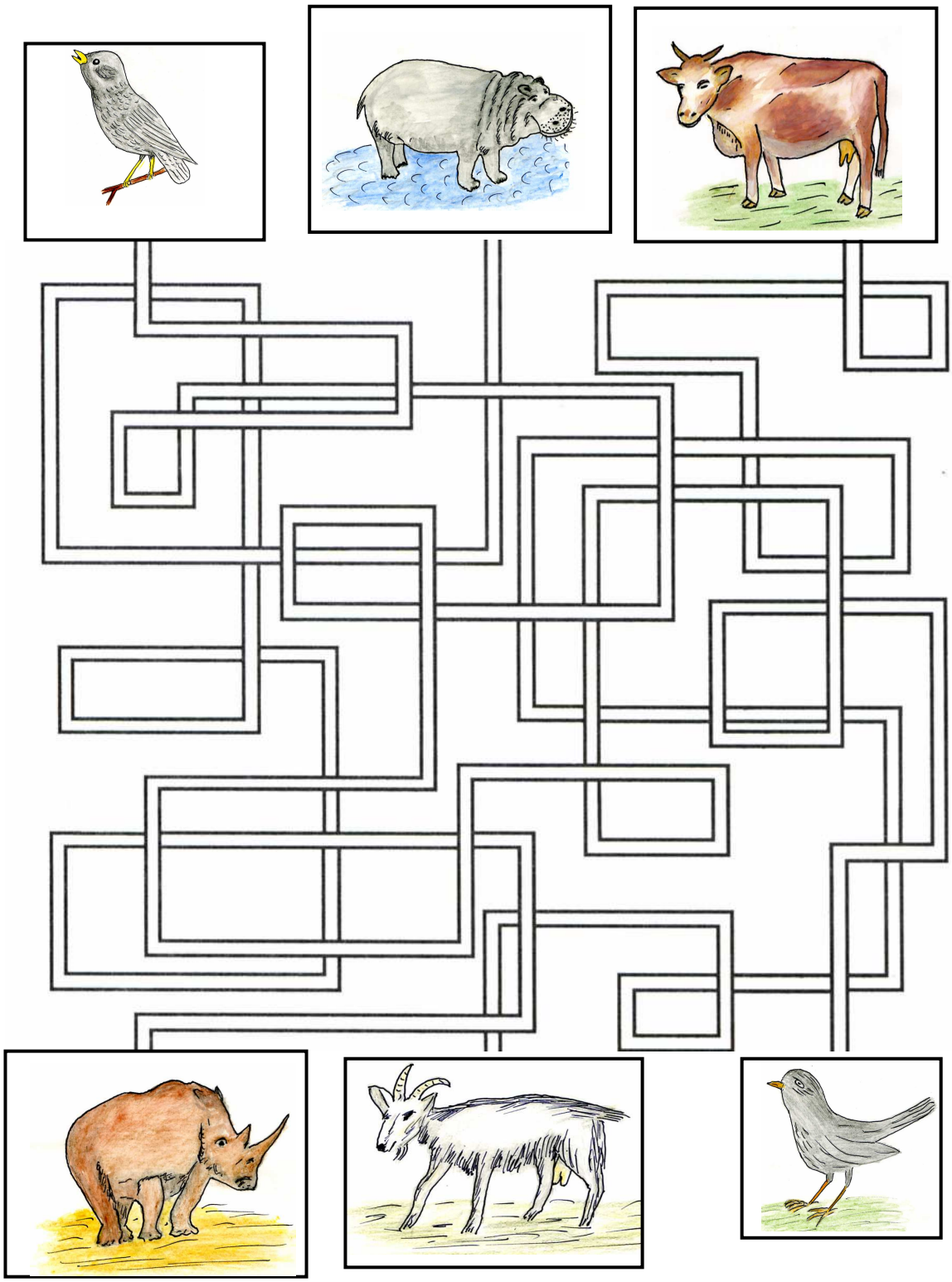

Obrázek 71

Pracovní list 14

Najdi kdo ke komu patří. Proč k sobě patří?

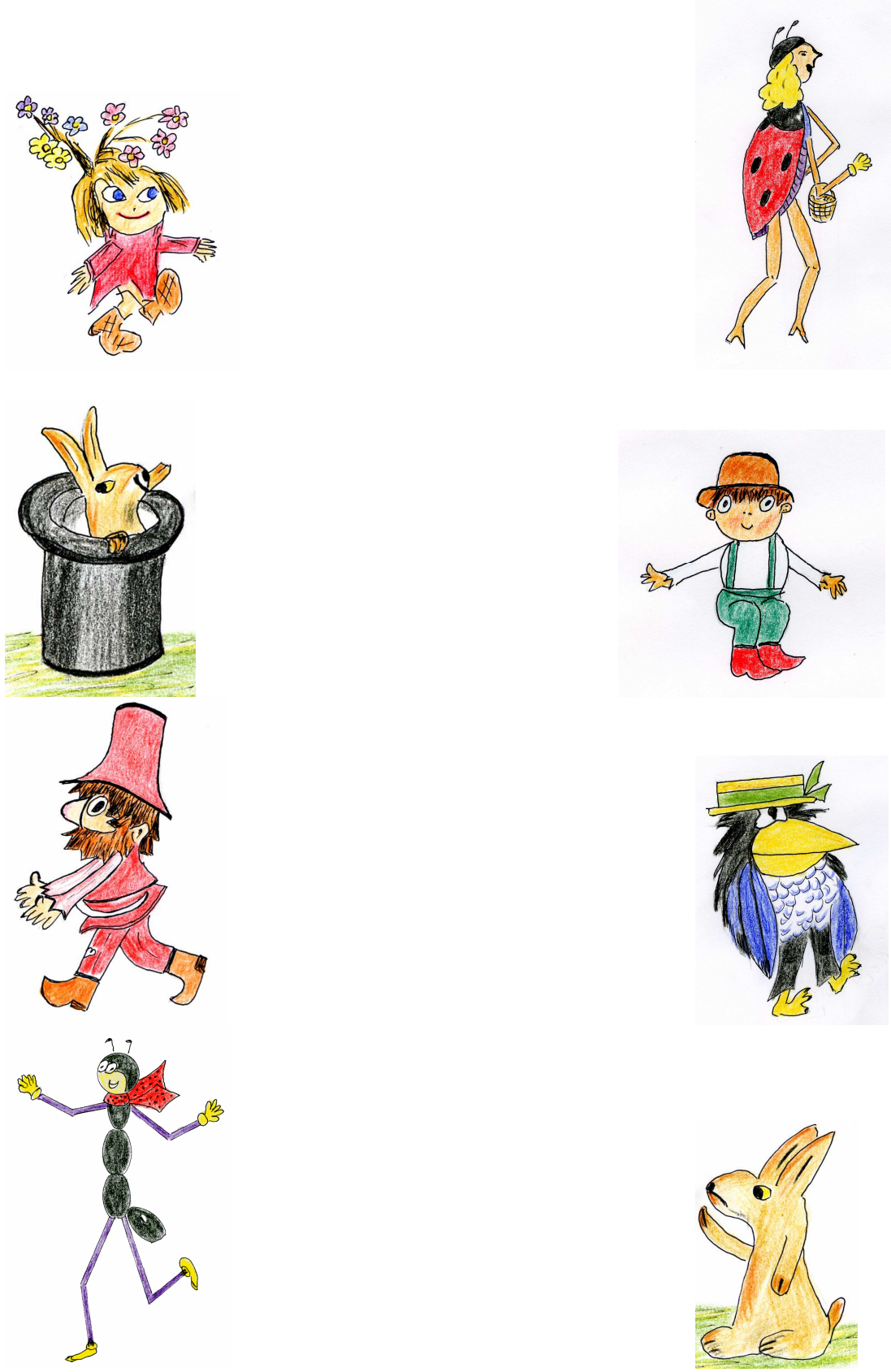

Obrázek 72

Pracovní list 15

Kdo ke komu patří? Spoj dvojice postaviček čarou? Dovedeš je pojmenovat?

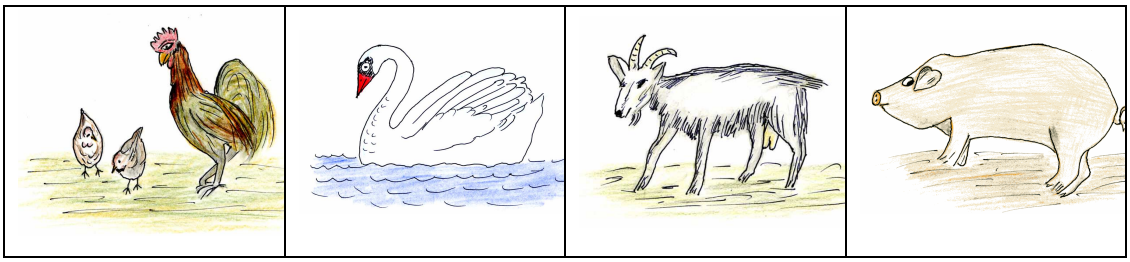

Obrázek 73

Který obrázek nepatří mezi ostatní a proč?

Který obrázek nepatří mezi ostatní a proč?

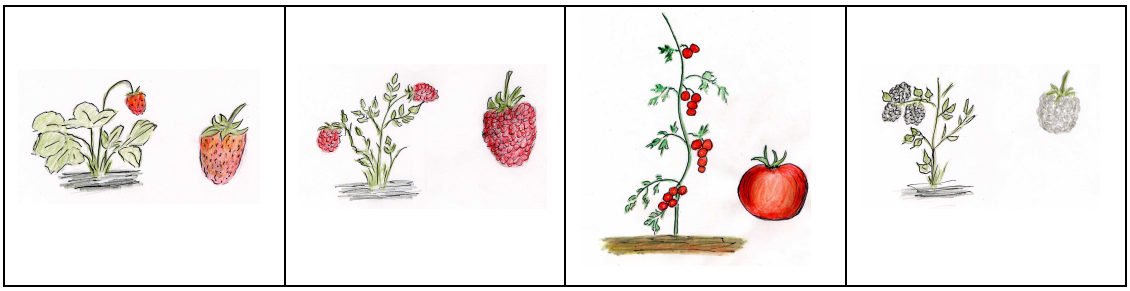

Obrázek 74

Který obrázek nepatří mezi ostatní a proč?

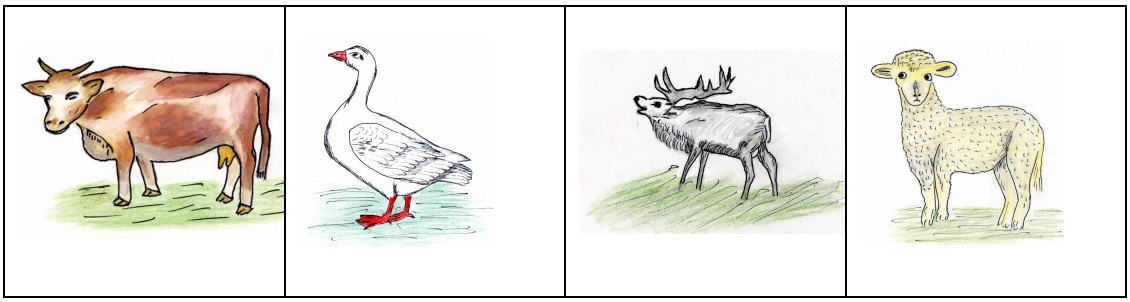

Obrázek 75

Který obrázek nepatří mezi ostatní a proč?

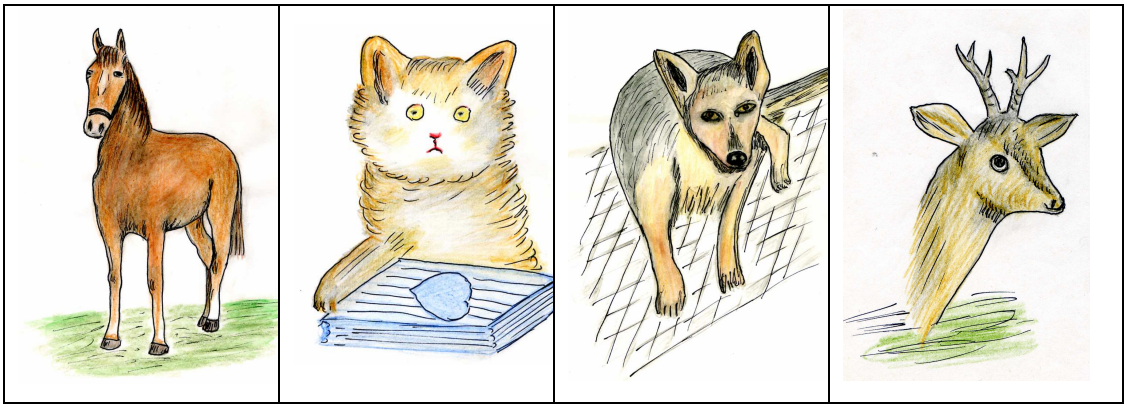

Obrázek 76

Pracovní list 16

Nakresli do tabulky tolik čárek, kolik udává číslo u řádku.

Tabulka 9

1	
2	
3	
4	
5	

Vybarvi tolik „smajlíků“, kolik udává číslo u řádku.

Tabulka 10

6	☺	☺	☺	☺	☺	☺
4	☺	☺	☺	☺	☺	☺
2	☺	☺	☺	☺	☺	☺

Nakresli tolik předmětů, kolik udává číslo u řádku.

Tabulka 11

○	3	
□	5	
△	4	
▭	2	